ЛОГИКА

1.

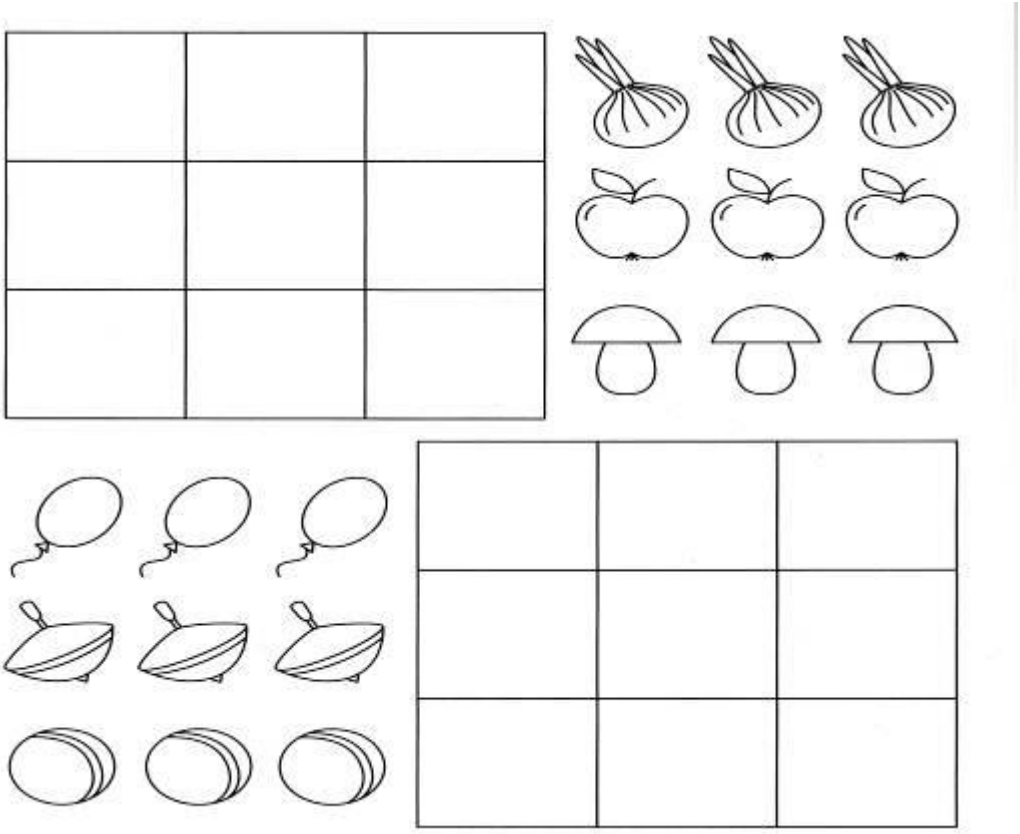

Размести в пустых клеточках фигурки так, чтобы в каждом столбике не было одинаковых рисунков.

2.

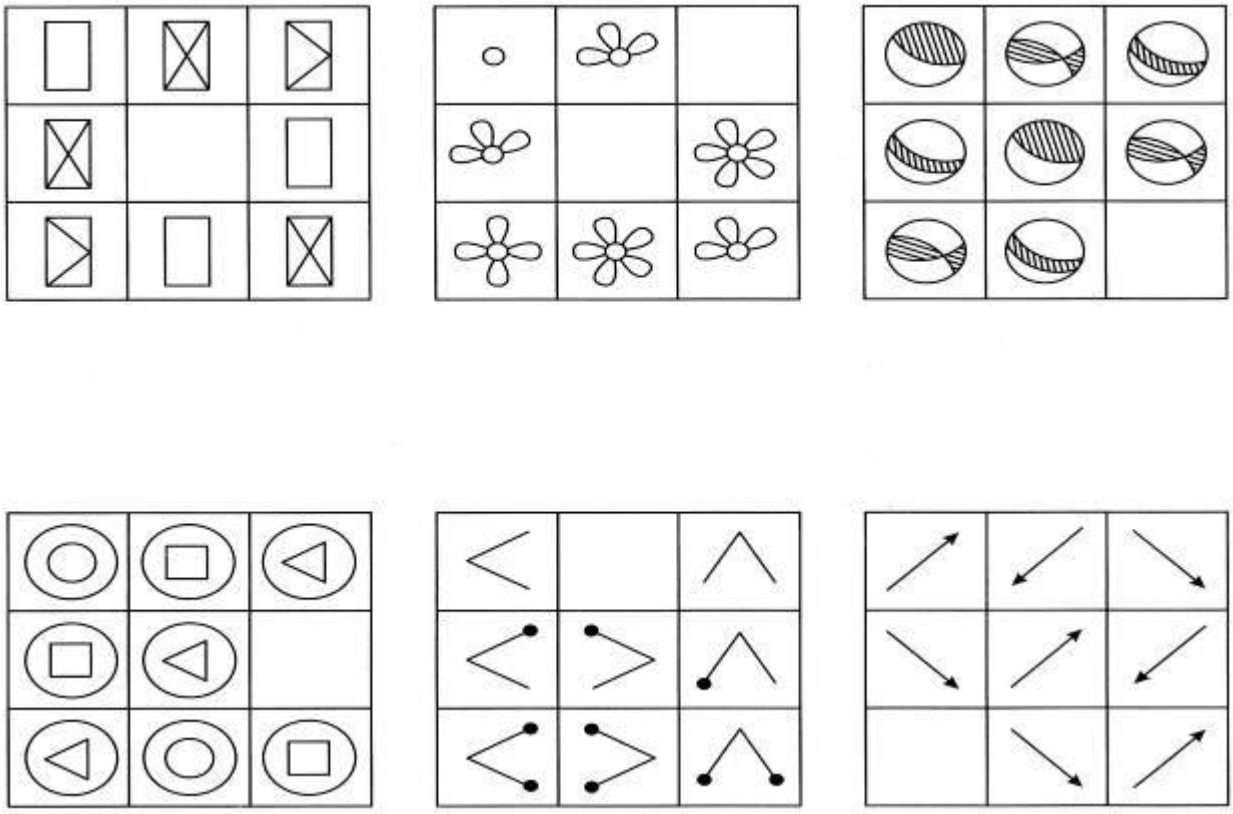

Найди закономерность и нарисуй в пустых клетках недостающие фигуры.

3.

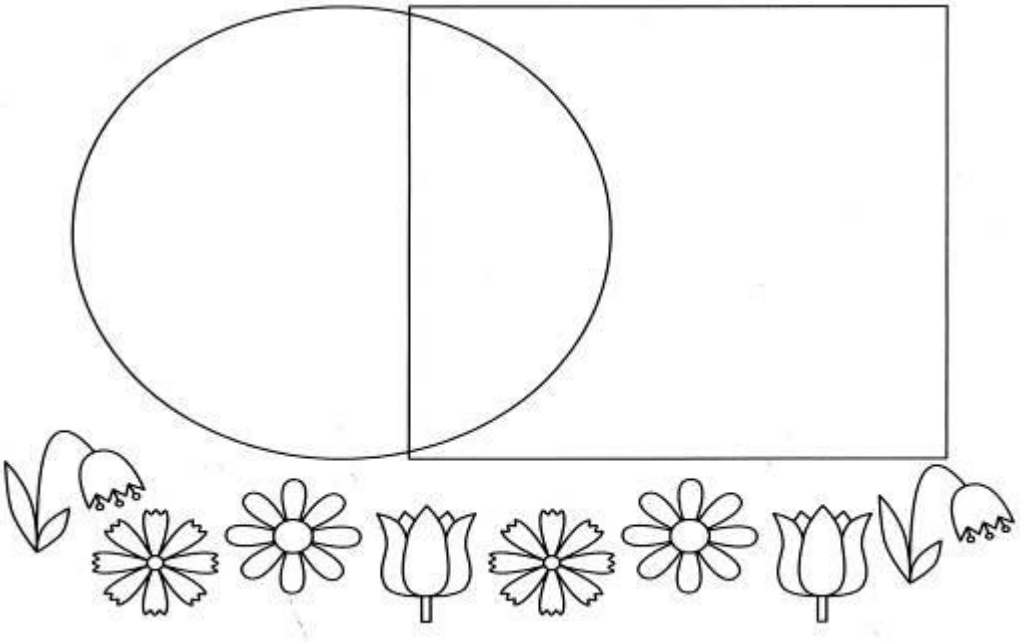

Внутри круга нарисуй колокольчики, внутри квадрата – ромашки, внутри круга и квадрата – тюльпаны. Дорисуй эти цветы, там, где нужно.

4.

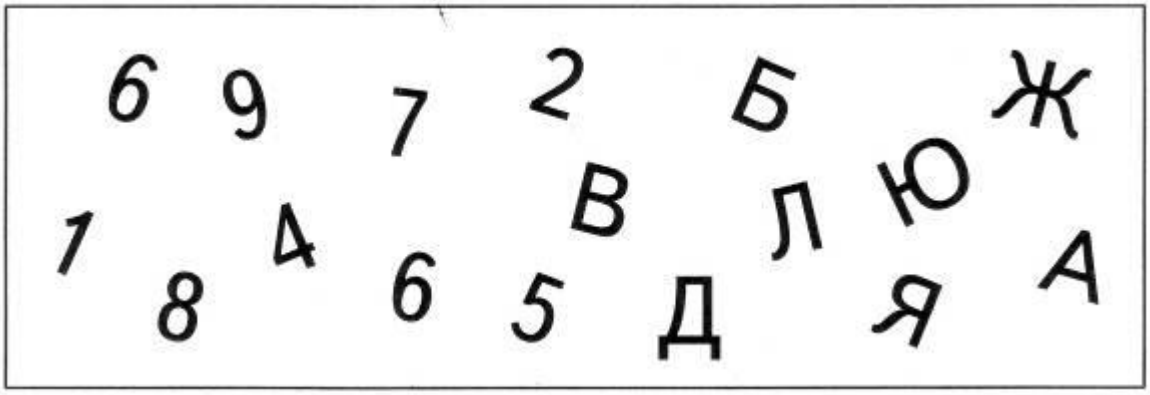

Проведи линию так, чтобы на одной части листа оказались цифры, а на другой – буквы.

5. Логические задачки:

а)

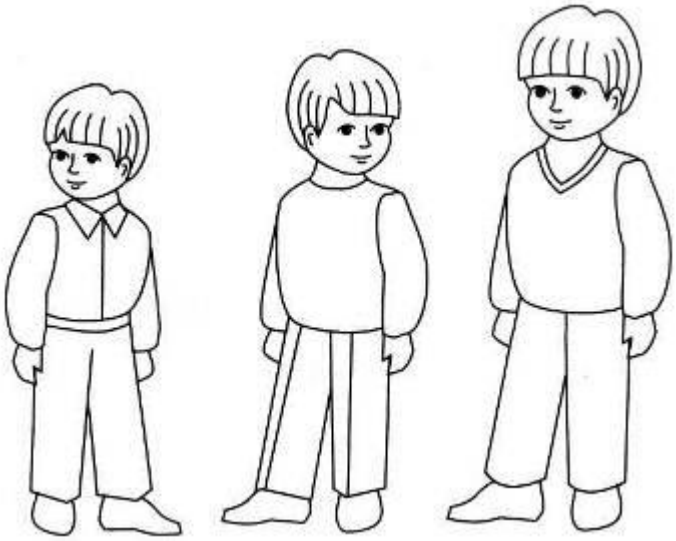

Саша ниже Кости, Костя ниже Вани. Кто самый высокий, а кто самый низкий?

б)

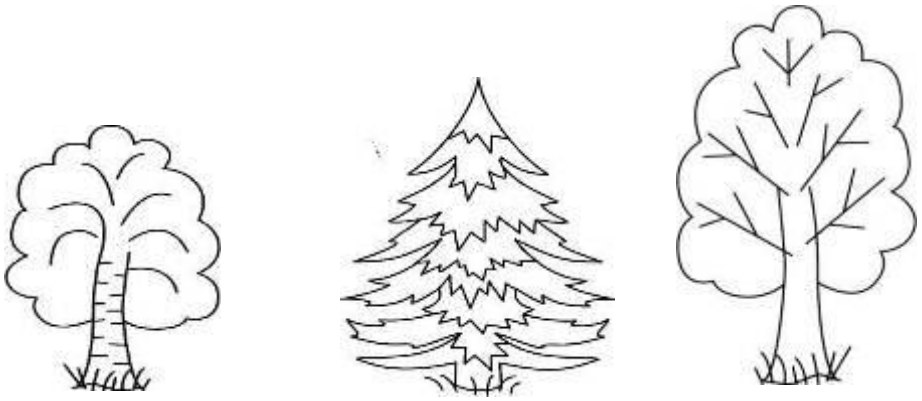

Росли три дерева: берёза, ель и тополь. Берёза ниже ели, ель ниже тополя. Какое дерево самое высокое, а какое самое низкое?

в)

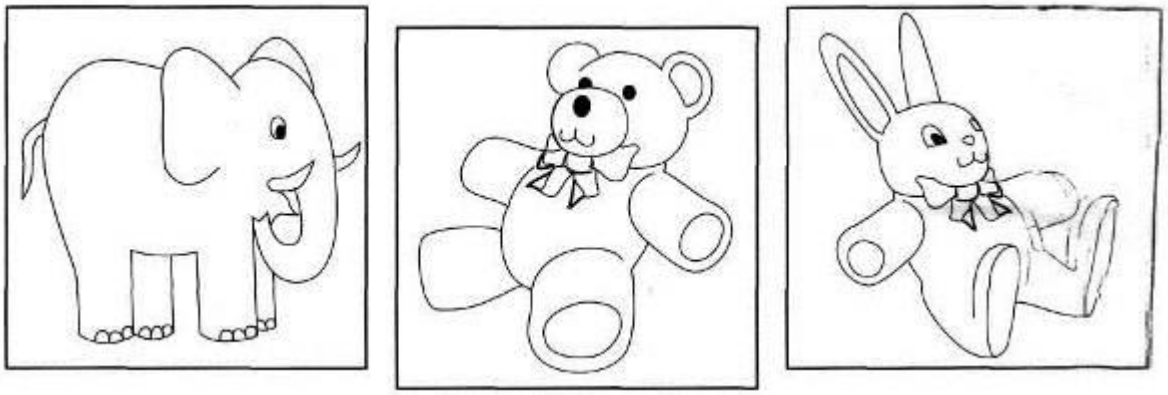

Слон меньше мишки, а мишка меньше зайчика. Какая игрушка больше всех?

г)

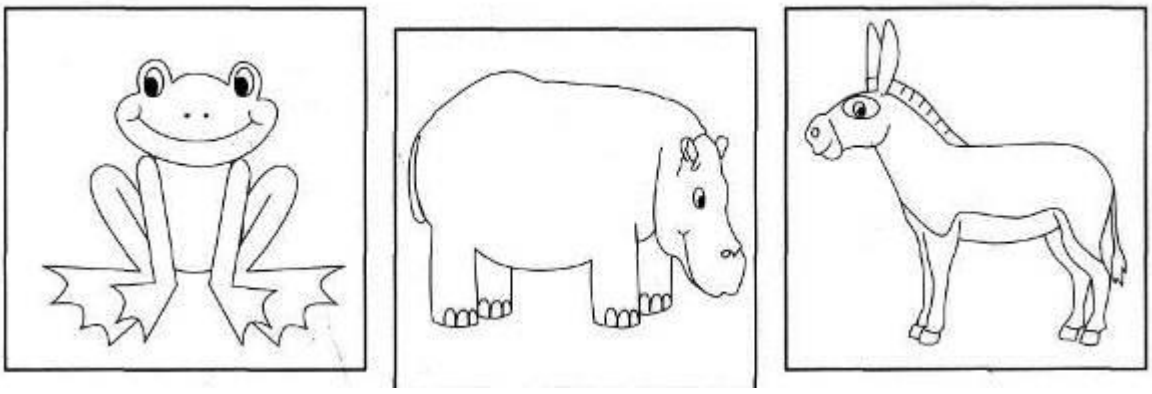

Лягушонок меньше бегемота, но больше ослика. Какая игрушка меньше всех?

д)

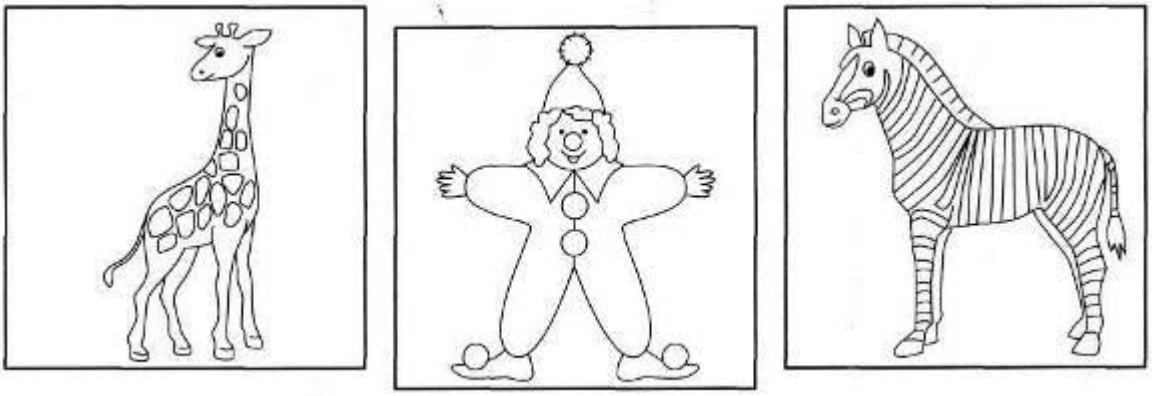

Жираф ниже клоуна, но выше зебры. Кто выше всех?

е)

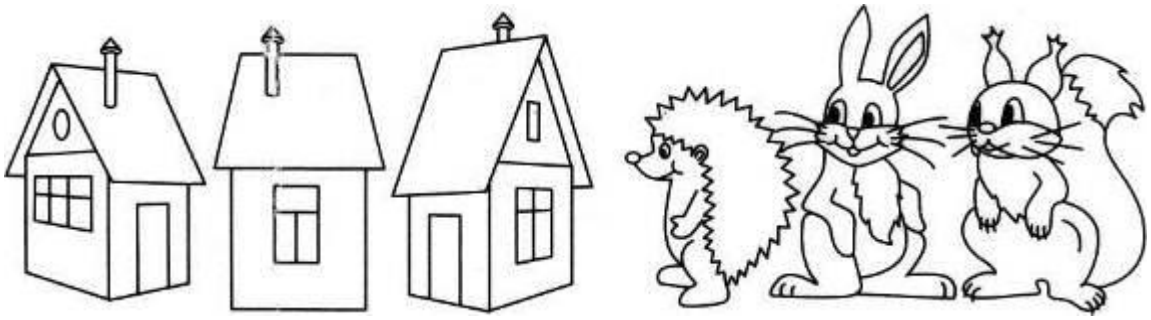

Домик зайца между домиками ежа и белки. Кто живёт дальше от белки - ёж или заяц?

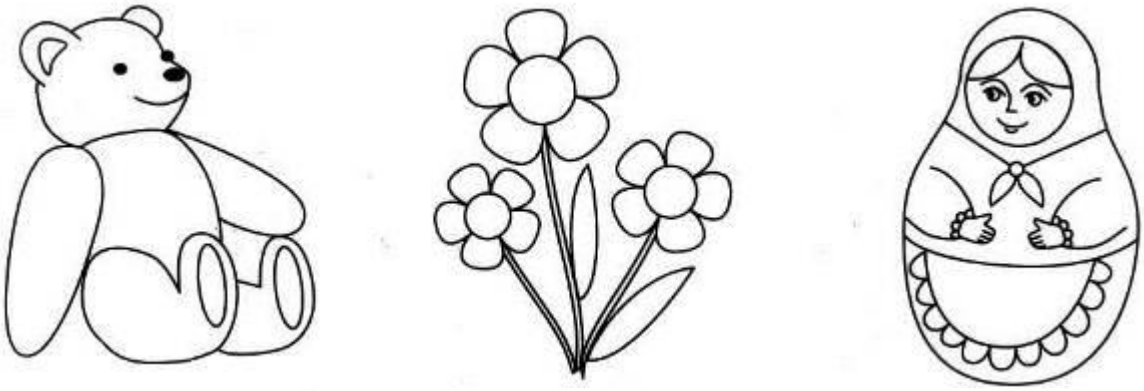

ж) Катя, Лена и Оля рисовали. Катя и Оля нарисовали не цветы. Что нарисовала Лена?

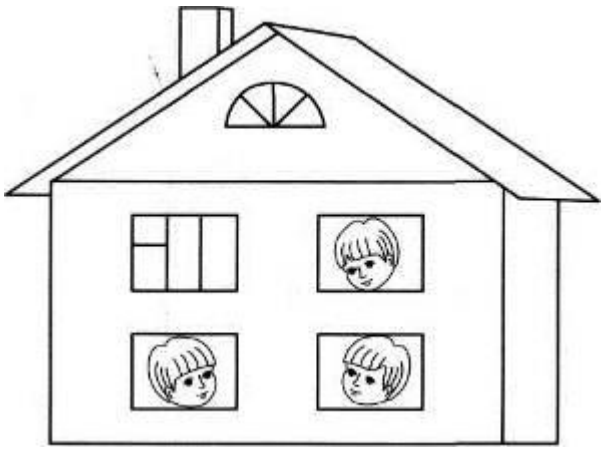

з) Артём и Костя живут на одном этаже. Рома живёт выше Артёма. Кто живёт ниже - Костя или Рома?